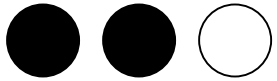

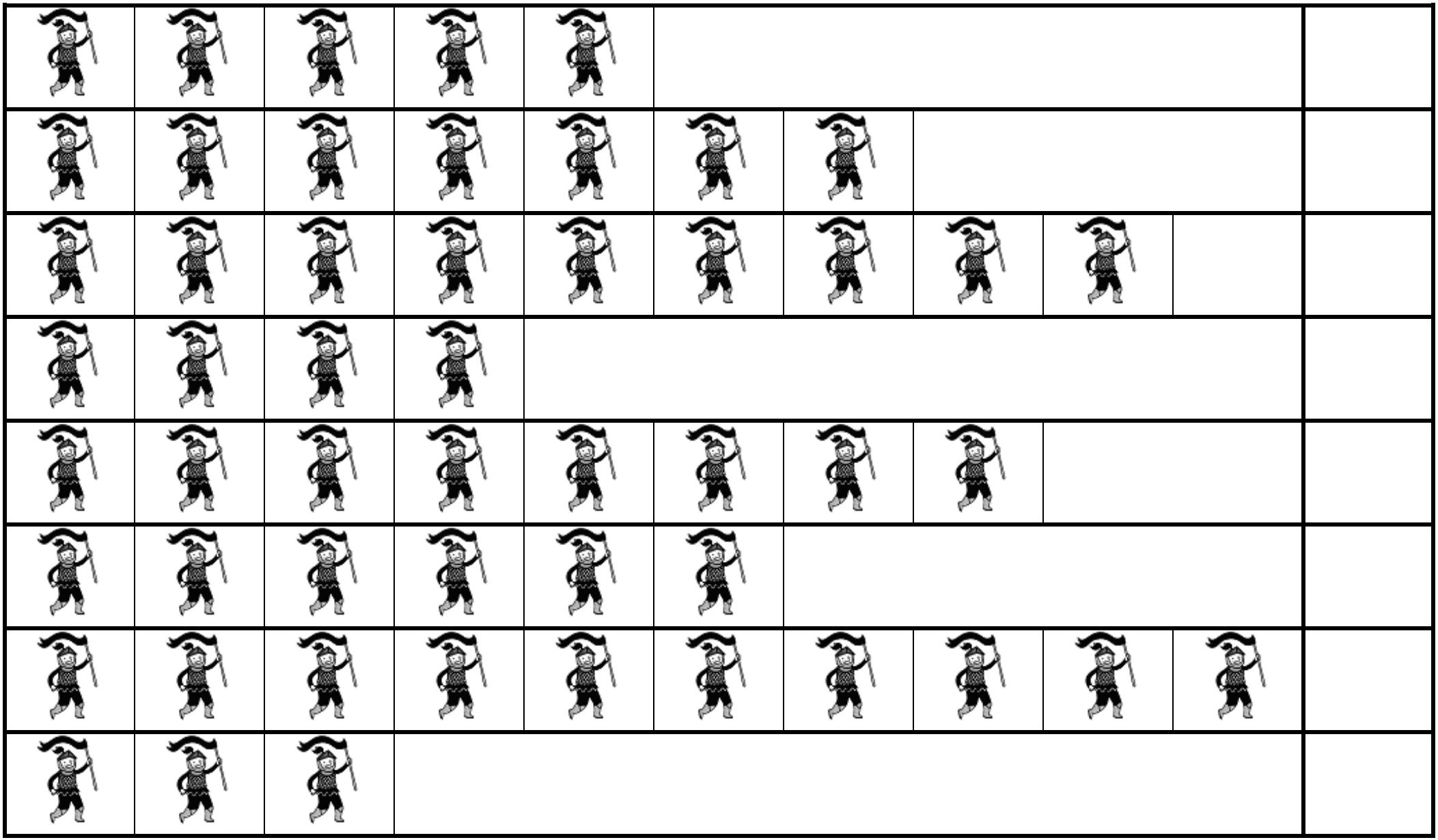

Consigne : Compte le nombre de chevaliers.
Compétences : Dénombrer jusque 10. Associer une quantité à une écriture chiffrée.

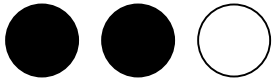

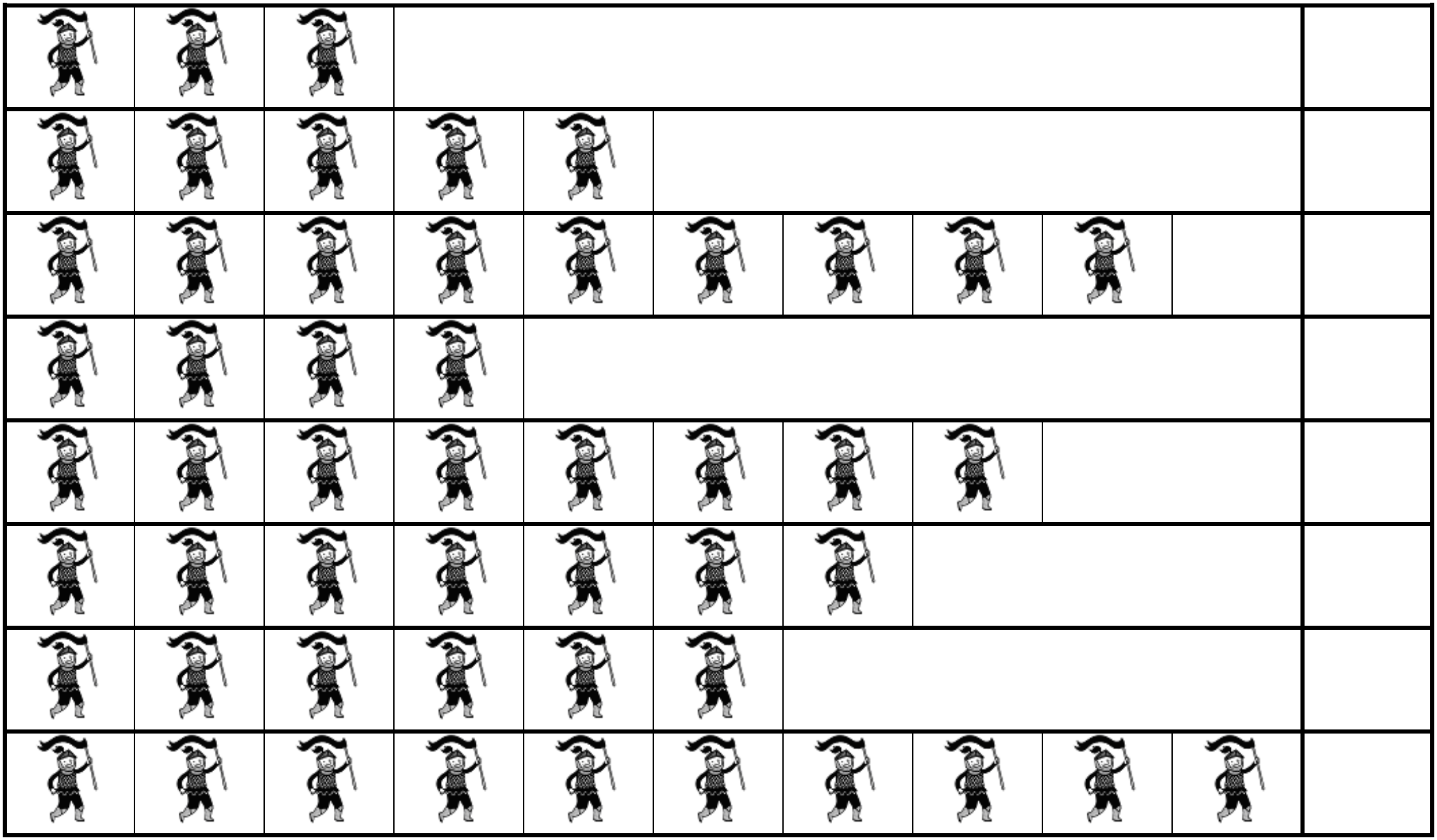

Consigne : Compte le nombre de chevaliers.
Compétences : Dénombrer jusque 10. Associer une quantité à une écriture chiffrée.

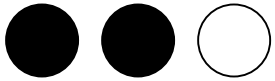

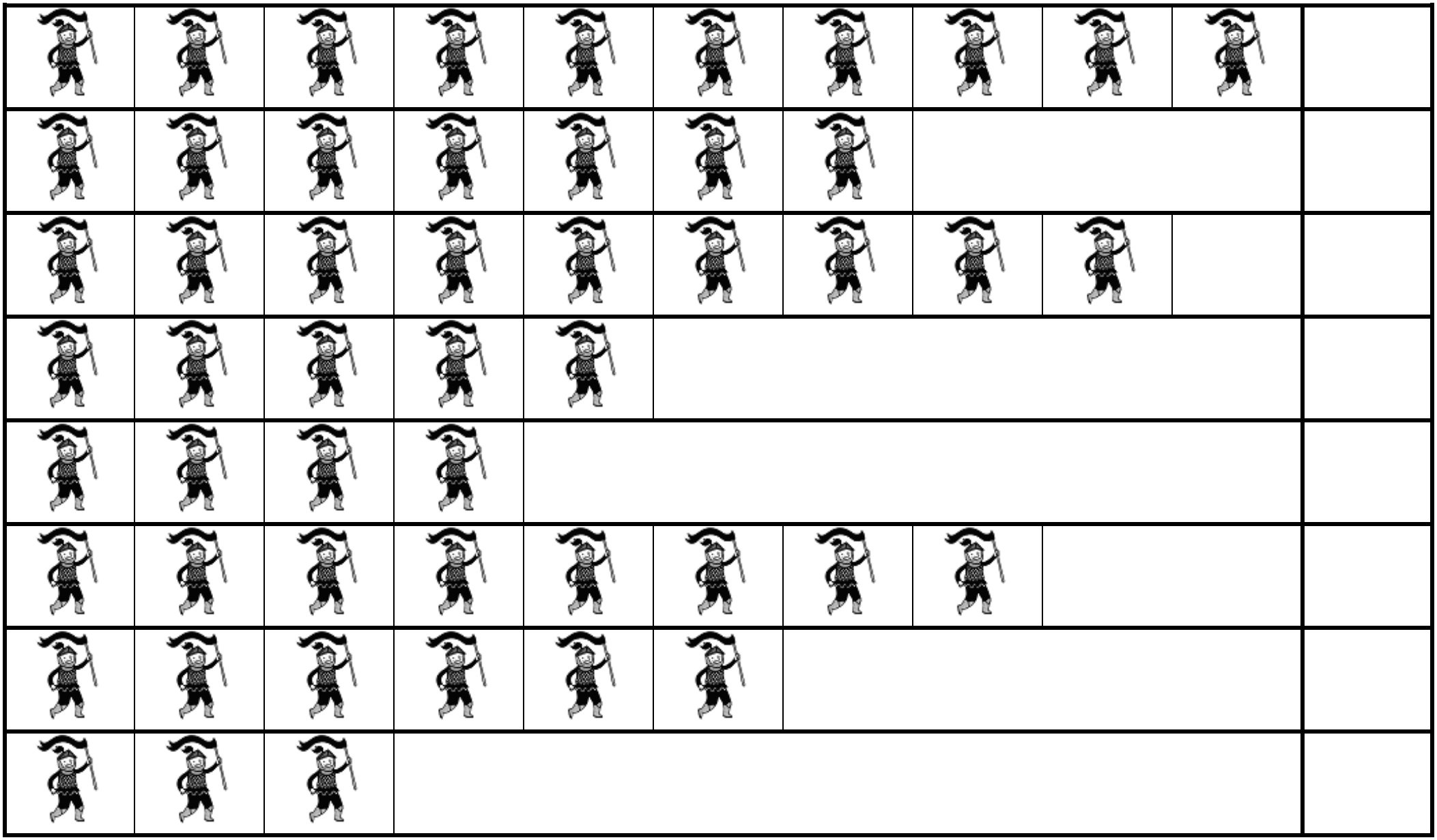

Consigne : Compte le nombre de chevaliers.
Compétences : Dénombrer jusque 10. Associer une quantité à une écriture chiffrée.

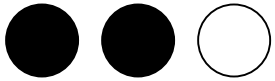

Consigne : Compte le nombre de chevaliers.
Compétences : Dénombrer jusque 10. Associer une quantité à une écriture chiffrée.

Bandes numériques pour 4 élèves en difficulté

1	2	3	4	5	6	7	8	9	10
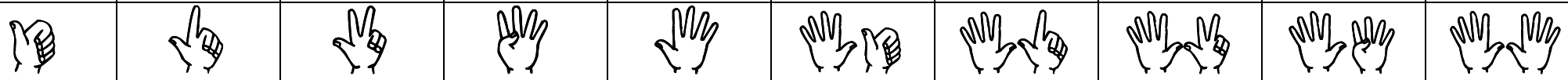									
1	2	3	4	5	6	7	8	9	10
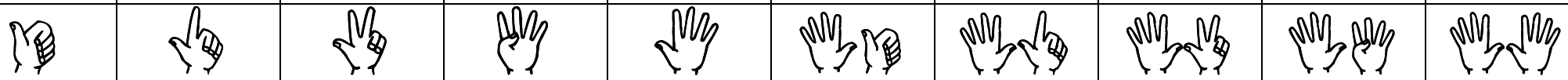									
1	2	3	4	5	6	7	8	9	10
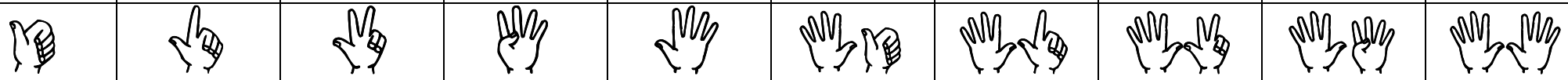									
1	2	3	4	5	6	7	8	9	10
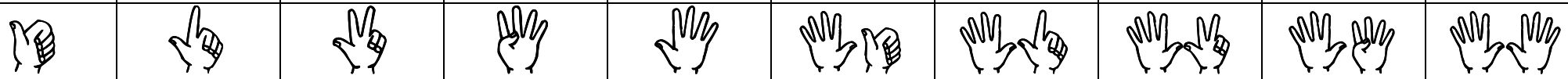									

La maternelle de Nina